sementes matemáticas

#10

Triângulos sobrepostos

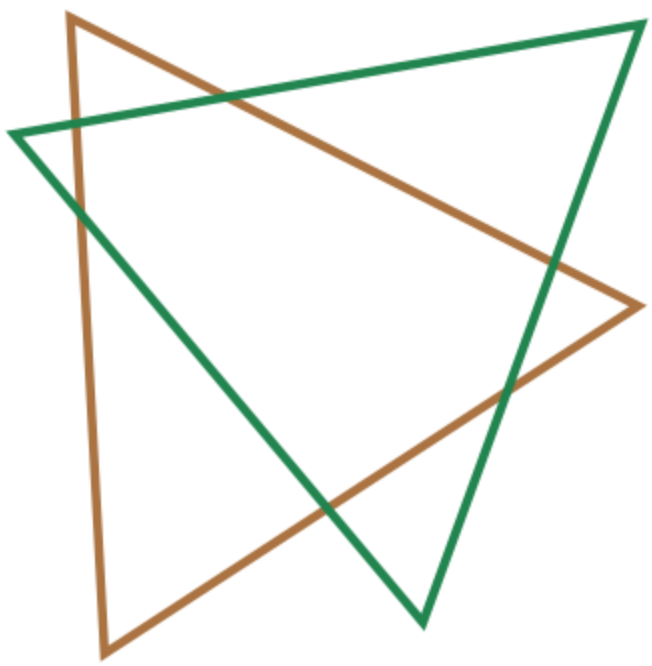

- Observe os dois triângulos equiláteros abaixo

sementes matemáticas

Triângulos sobrepostos

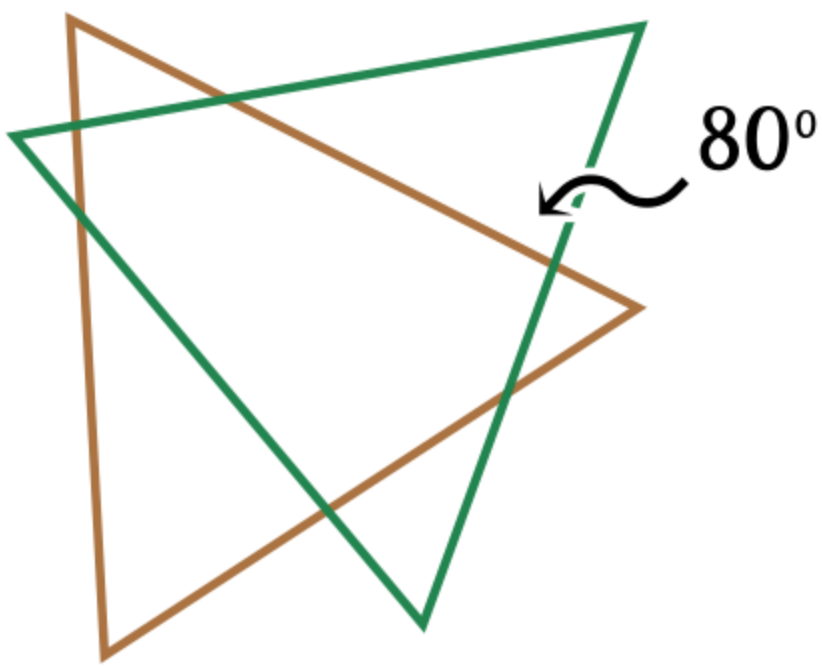

- Dada a medida do ângulo abaixo, calcule a medida de todos os outros ângulos na imagem

sementes matemáticas

Triângulos sobrepostos

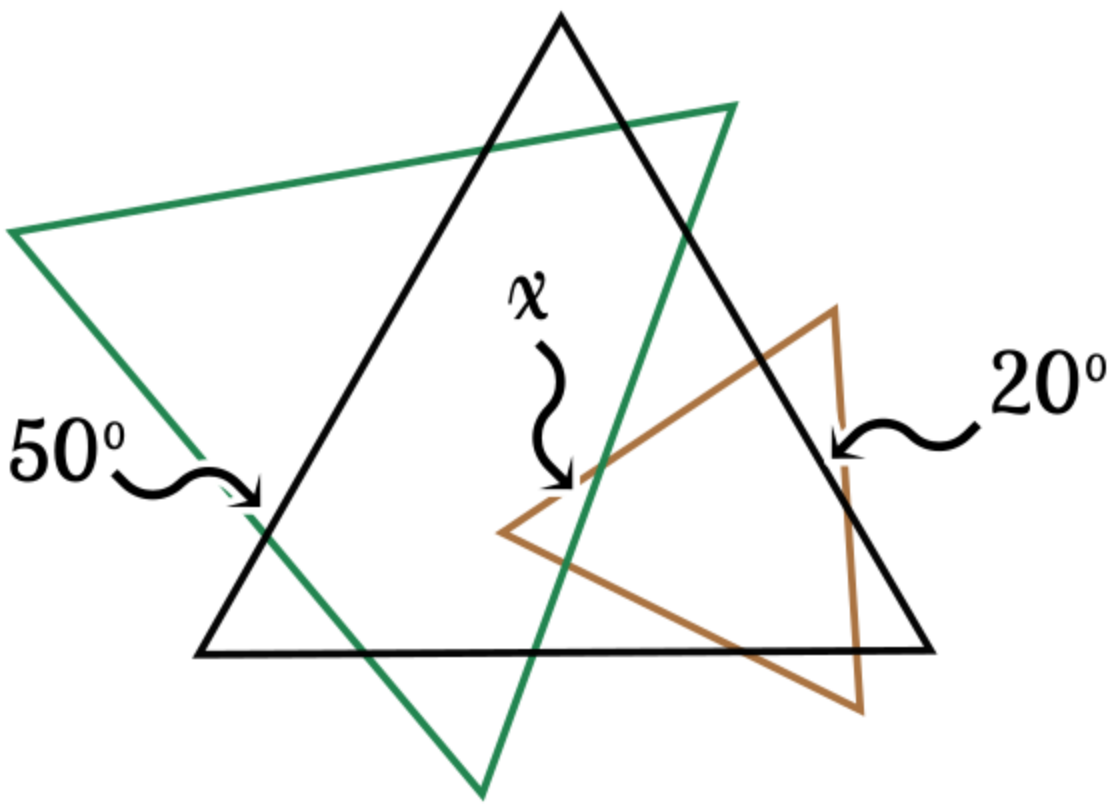

- Agora, com 3 triângulos equiláteros, encontre a medida do ângulo x